Mistrzostwa Matematyczne

KLASA IV

1. Oto liczba poszczególnych odpowiedzi na pytanie gdzie lubisz spędzać wakacje zadane czwartoklasistom w pewnej szkole. Jest w niej 86 czwartoklasistów

- Nad morzem 41
- Nad jeziorem 36
- W górach 47
- Za granicą 73
- U rodziny 12
- W domu 6

Przedstaw te dane na wykresie słupkowym. Rysuj starannie, od linijki, pamiętaj aby zachować odpowiednią skalę

Mistrzostwa Matematyczne

KLASA IV

- Policz, ilu odpowiedzi udzielono łącznie (dodaj liczby głosów każdej odpowiedzi)

- Jak to możliwe, że w szkole jest 86 uczniów, a odpowiedzi łącznie dużo więcej?

- Ile średnio odpowiedzi zaznaczył każdy uczeń?

- Czy odpowiedzi na to pytanie można zaprezentować w formie wykresu kołowego? Uzasadnij, dlaczego

Mistrzostwa Matematyczne

KLASA IV

- Wypisz litery alfabetu, na które zaczynają się imiona wszystkich twoich kolegów i koleżanek z klasy, łącznie z Tobą (np.: jeśli w klasie na A masz Alicję i Arka to napisz A: 2, jeśli na B nie masz nikogo to pomiń tę literę).

KLASA IV

Mistrzostwa Matematyczne

- Przedstaw dane z poprzedniego zadania na wykresie słupkowym

- Czy takie dane można przedstawić za pomocą wykresu kołowego? Odpowiedź uzasadnij